Mathematik / Geometrie

Matheaufgaben für die 3. und 4. Klasse: Zirkelübungen

Zeichne die vorgegebenen Muster mit einem Zirkel nach:

❶

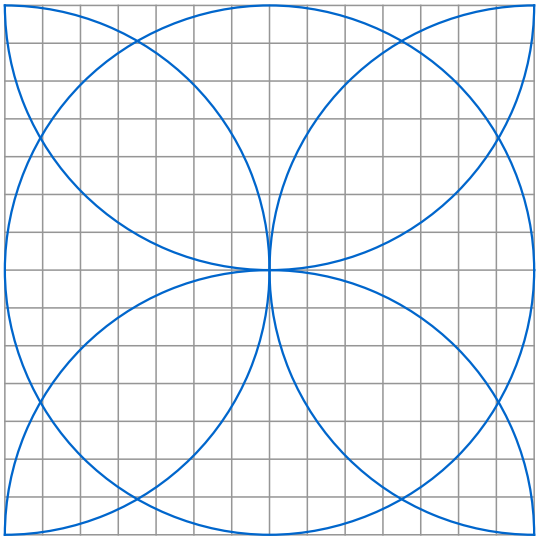

↔

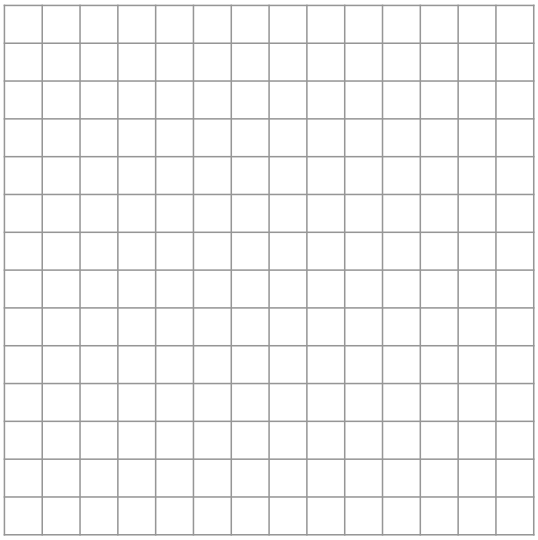

❷

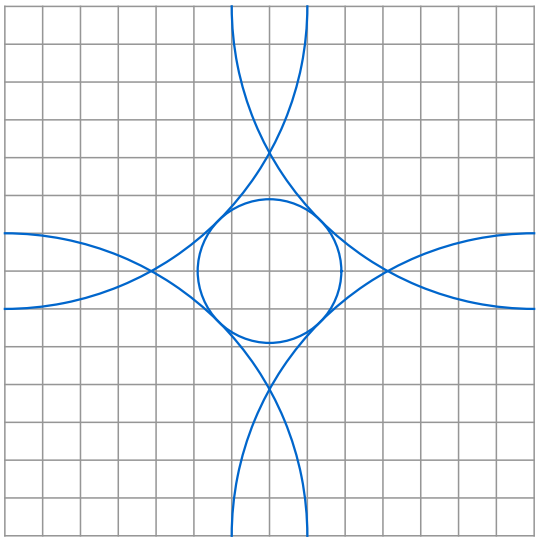

↔

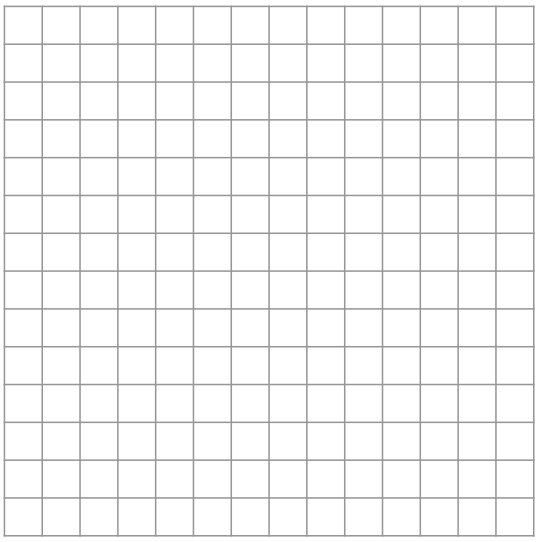

❸

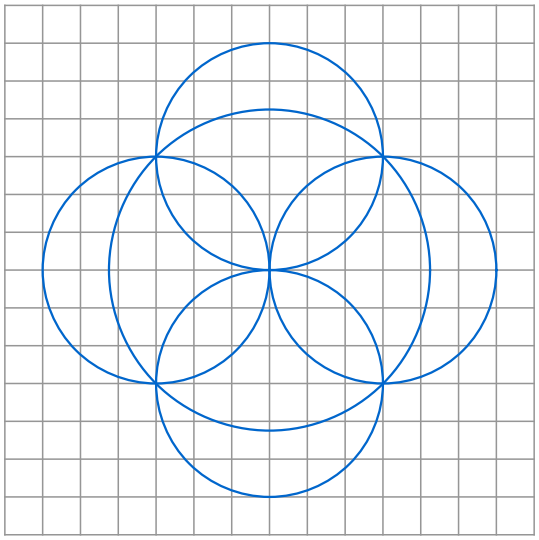

↔

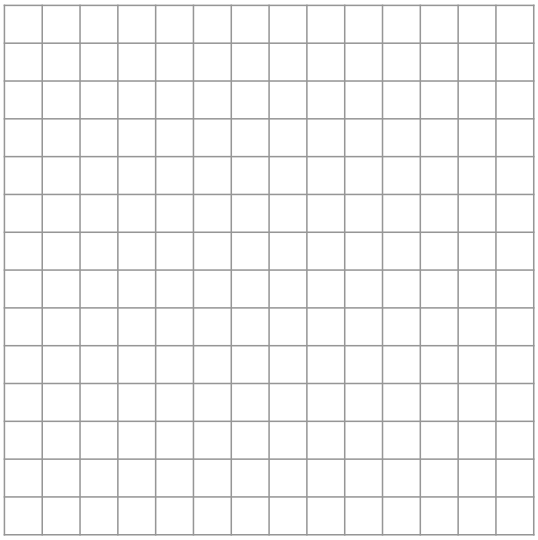

© www.Grundschulstoff.de und www.Mathefritz.de vom Mathefritz Verlag - Es gelten die Nutzungsbedingungen der Mathefritz CD.